Le nombre cible

Pour chaque carte, il faut retrouver une paire de nombre qui permet d'atteindre le nombre cible.

L'intrus est le nombre restant. Il faudra le noter sur la carte-réponse.

1		A
0,456	0,723	0,277
0,715	0,544	0,881
0,119	0,285	0,644

1		A
0,456	0,723	0,277
0,715	0,544	0,881
0,119	0,285	0,644

1		B
0,361	0,228	0,743
0,357	0,855	0,257
0,772	0,639	0,145

1		C
0,429	0,306	0,157
0,258	0,642	0,742
0,843	0,571	0,694

1		D
0,112	0,334	0,295
0,627	0,705	0,888
0,533	0,467	0,666

1		E
0,181	0,175	0,479
0,593	0,825	0,407
0,421	0,583	0,819

1		F
0,936	0,179	0,765
0,668	0,235	0,436
0,332	0,821	0,064

1		G
0,215	0,419	0,581
0,642	0,358	0,263
0,258	0,785	0,737

1		H
0,865	0,737	0,506
0,494	0,682	0,135
0,315	0,263	0,273

1		I
0,435	0,721	0,664
0,279	0,542	0,565
0,336	0,269	0,458

1		J
0,534	0,209	0,525
0,678	0,466	0,346
0,791	0,322	0,475

Cartes réponses des élèves

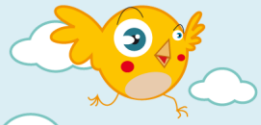

1

A	B	C	D	E
F	G	H	I	J

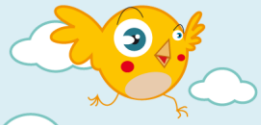

1

A	B	C	D	E
F	G	H	I	J

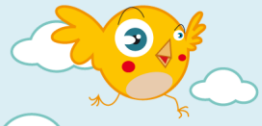

1

A	B	C	D	E
F	G	H	I	J

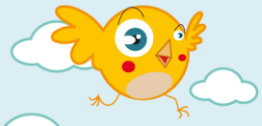

1

A	B	C	D	E
F	G	H	I	J