Quelle est sa longueur ?

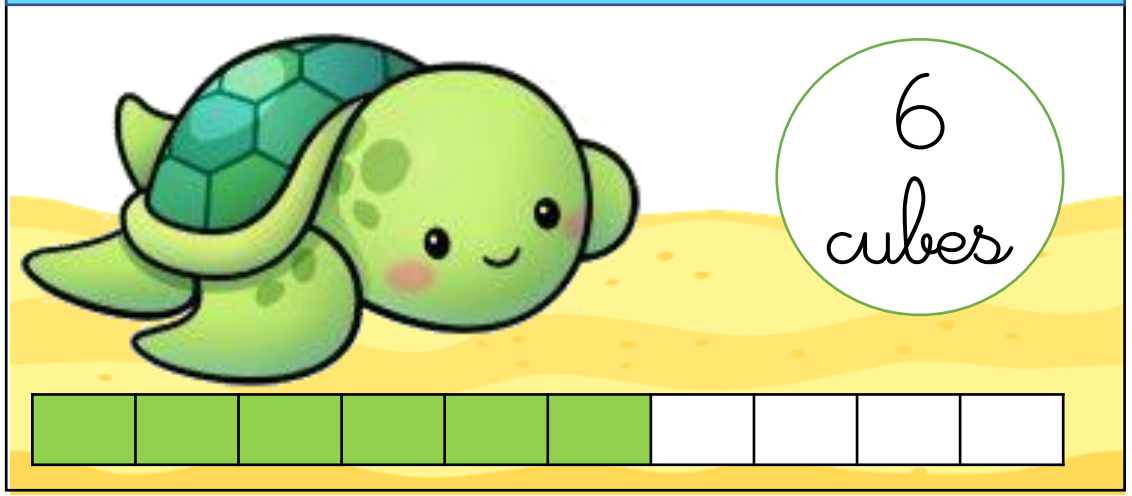

Quelle est sa longueur ?

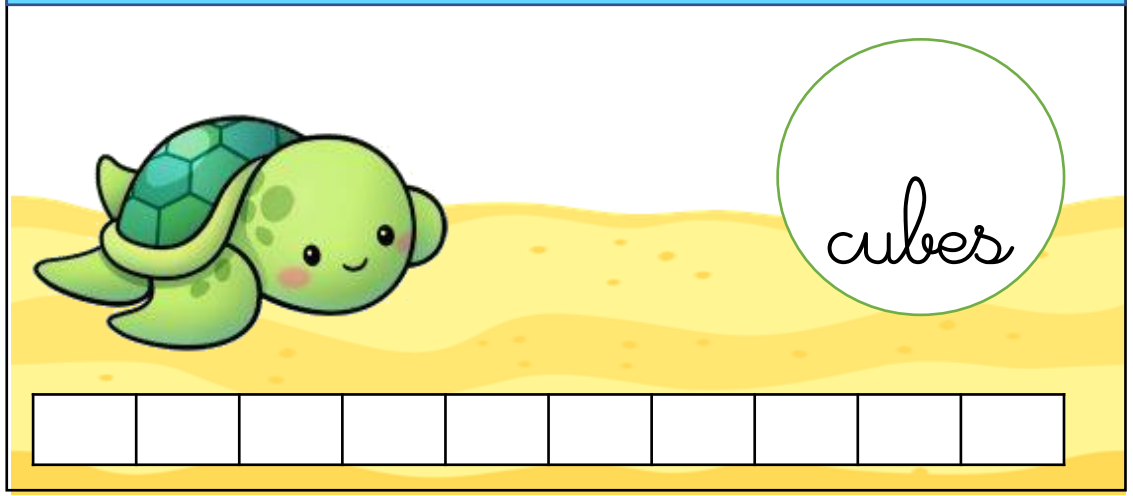

Quelle est sa longueur ?

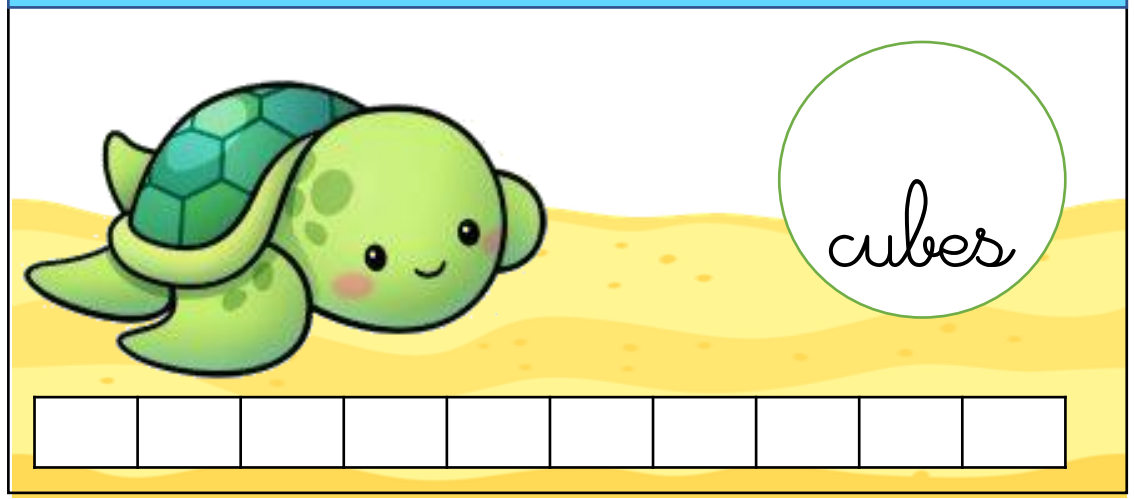

Quelle est sa longueur ?

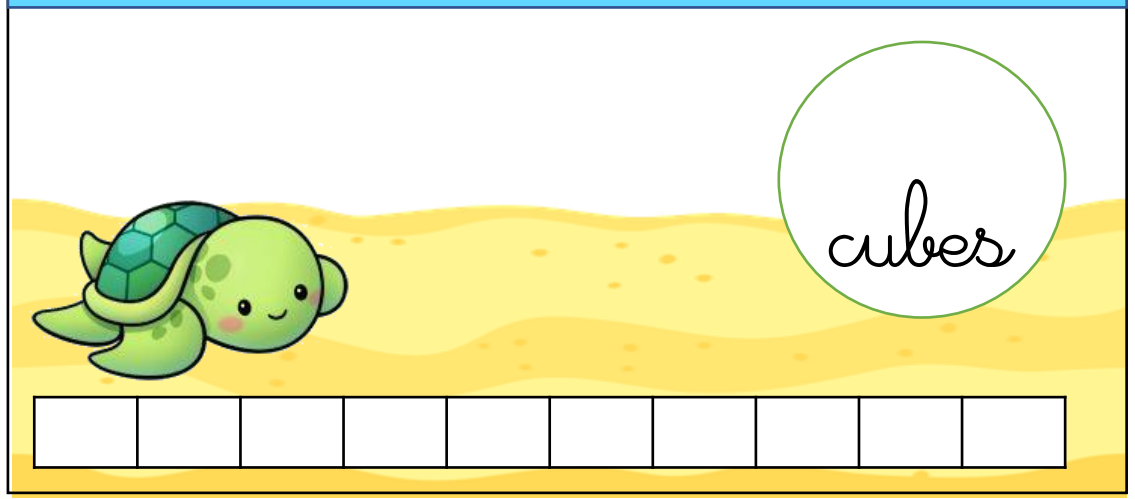

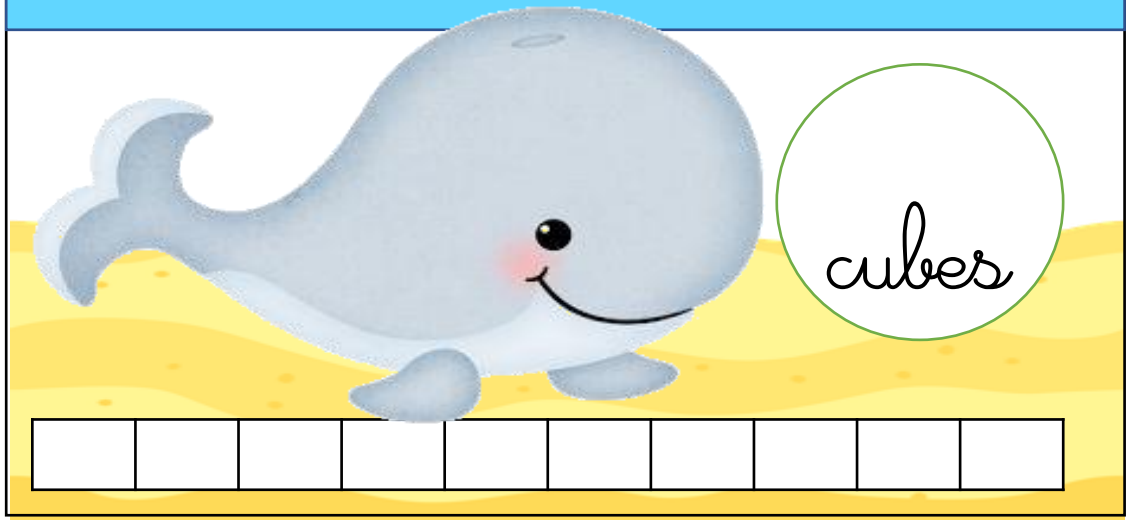

Quelle est sa longueur ?

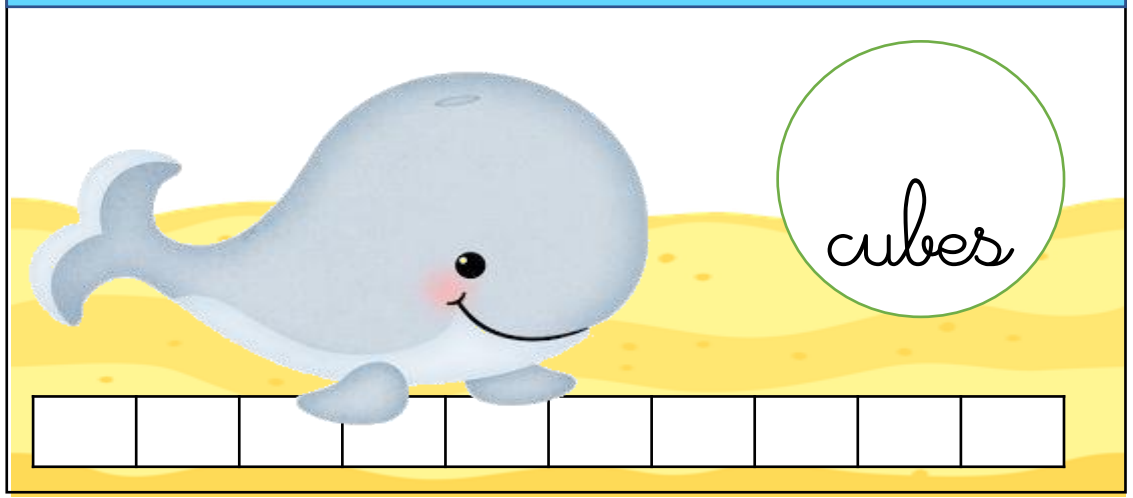

Quelle est sa longueur ?

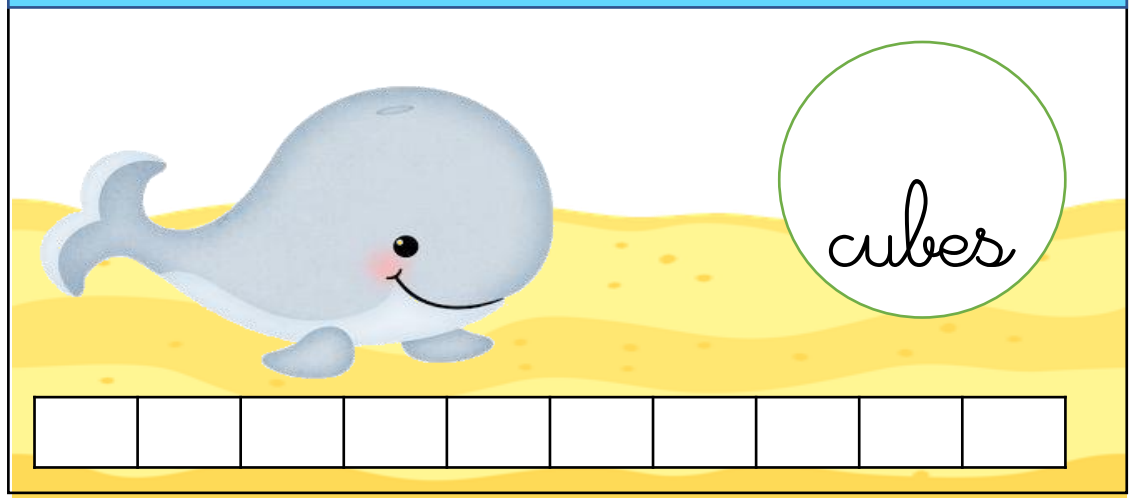

Quelle est sa longueur ?

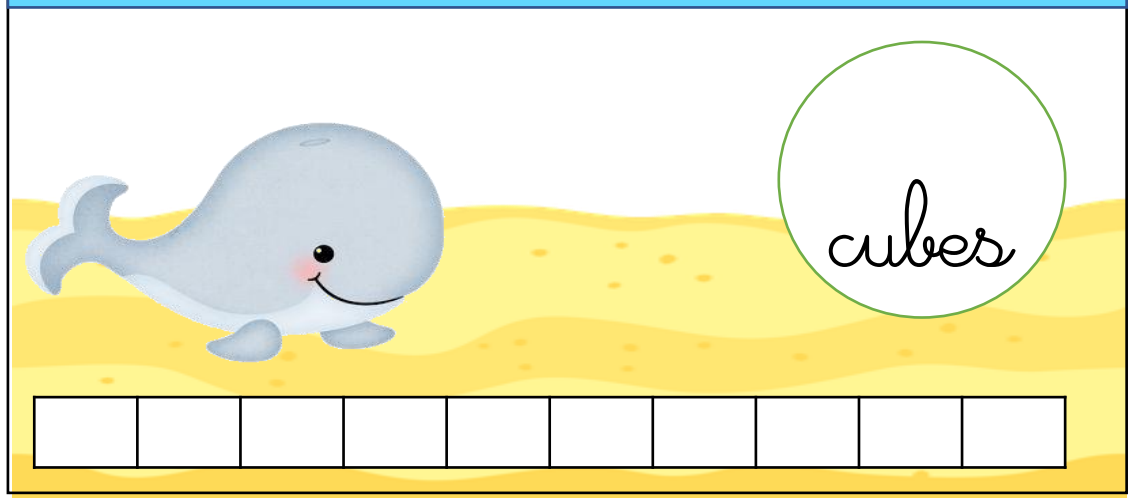

Quelle est sa longueur ?

Quelle est sa longueur ?

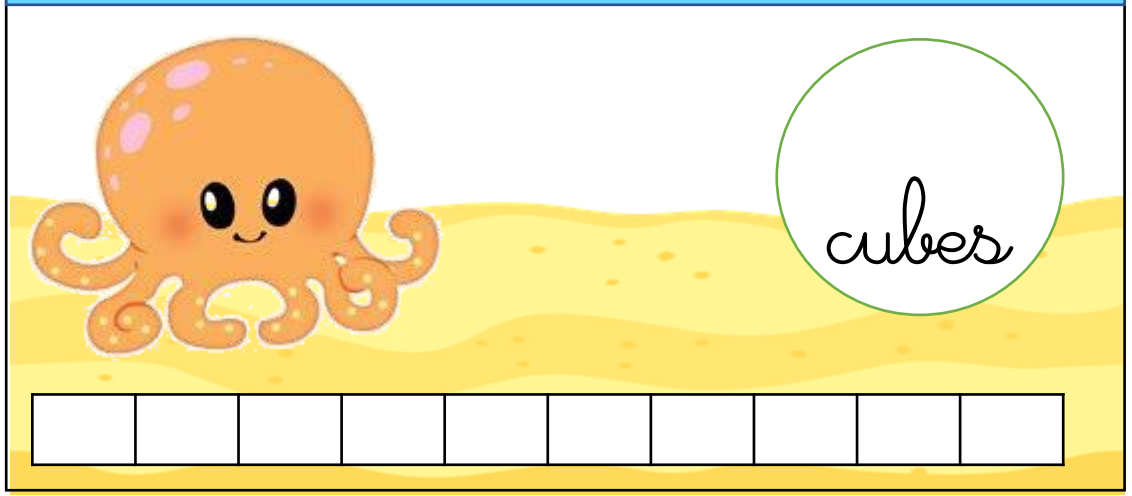

Quelle est sa longueur ?

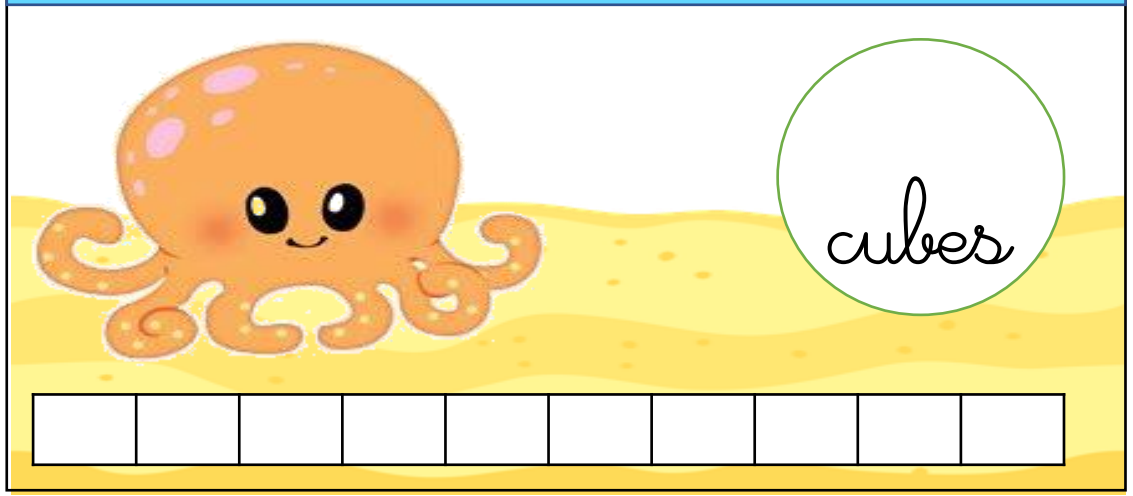

Quelle est sa longueur ?

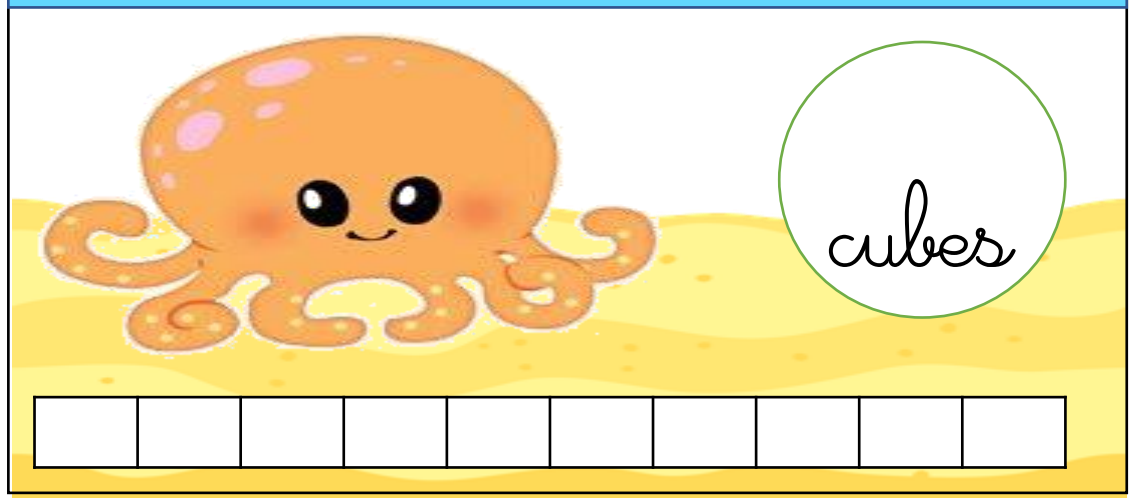

Quelle est sa longueur ?

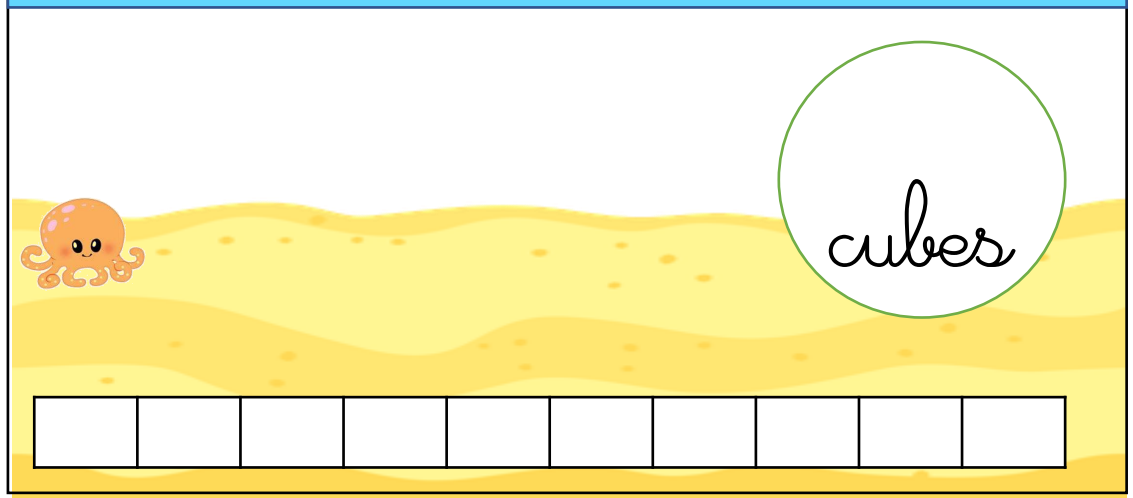

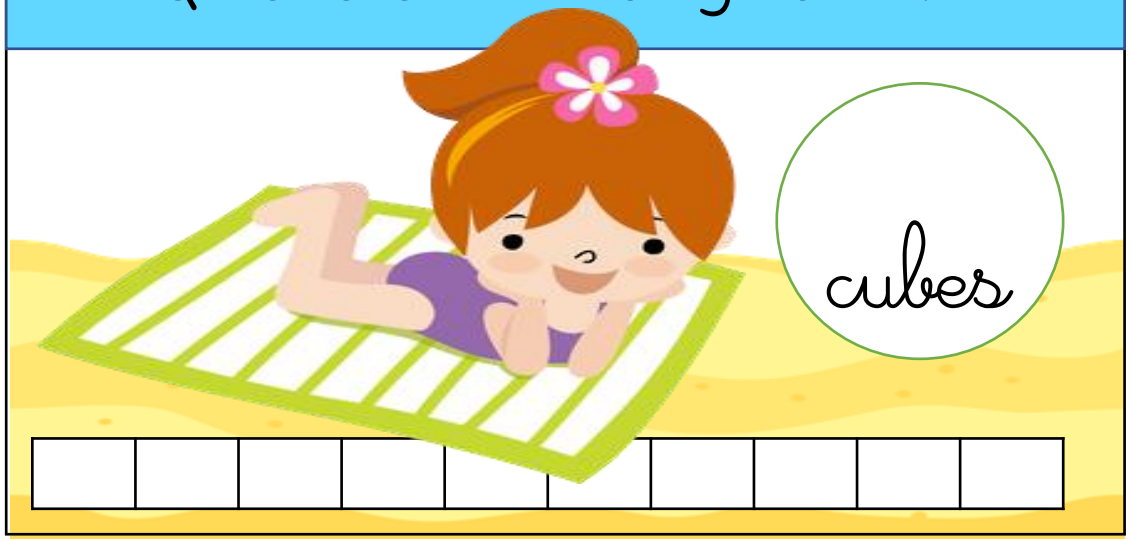

Quelle est sa longueur ?

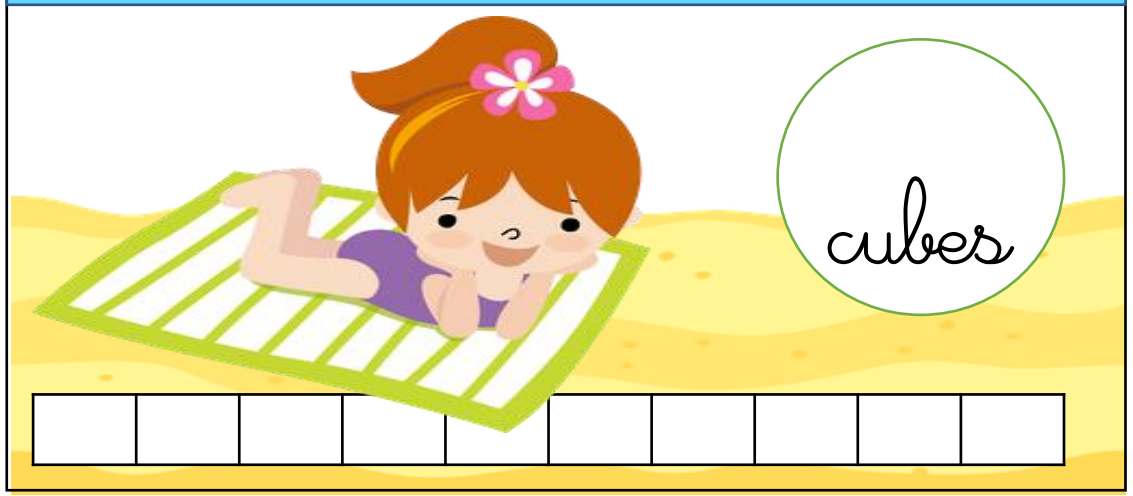

Quelle est sa longueur ?

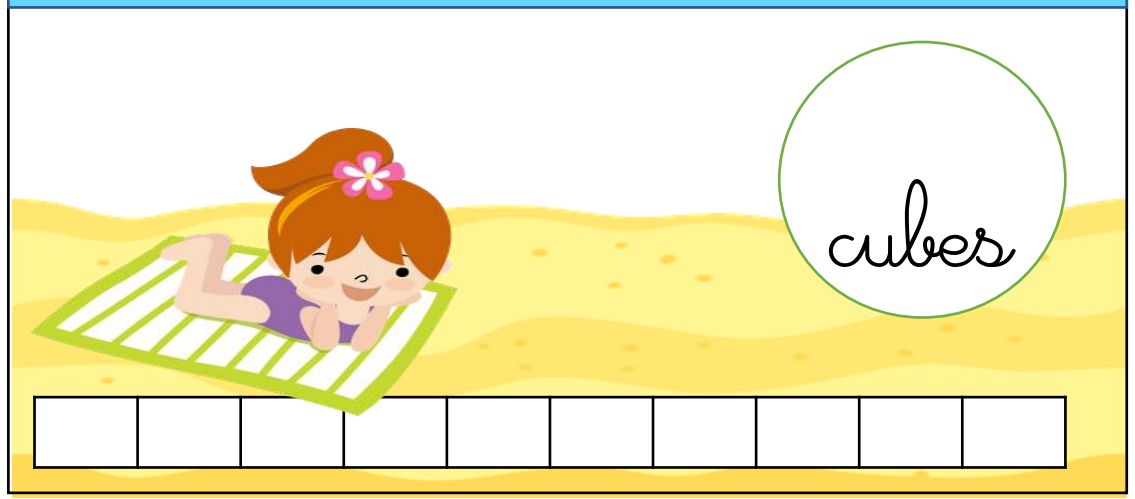

Quelle est sa longueur ?

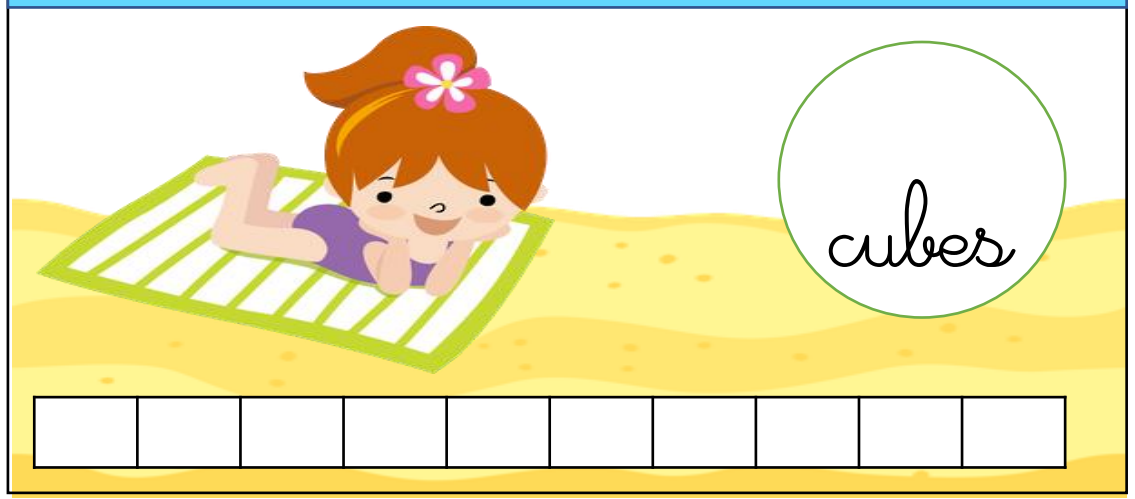

Quelle est sa longueur ?